Nom et prénom : ..... Date : .....

**41** Parcours A FICHIER PAGES 78 ET 79

# Le carré

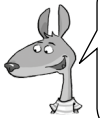

Si tu as besoin d'aide, regarde le Retenir à la page 88 de ton fichier.

**A1** **Mesure** les côtés, **marque** les angles droits et **nomme** les figures.

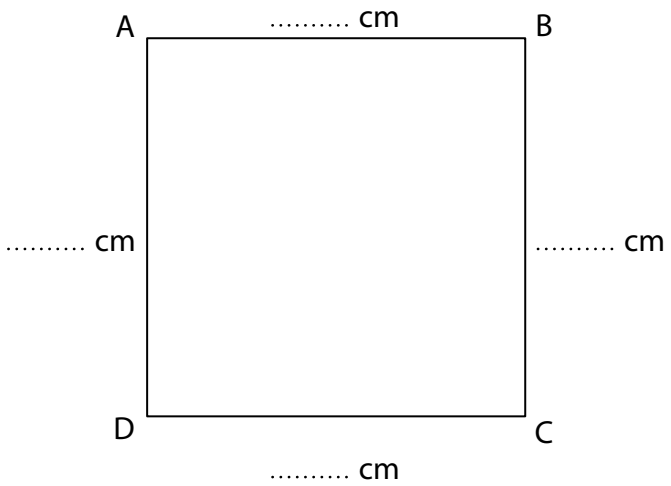


ABCD est un .....

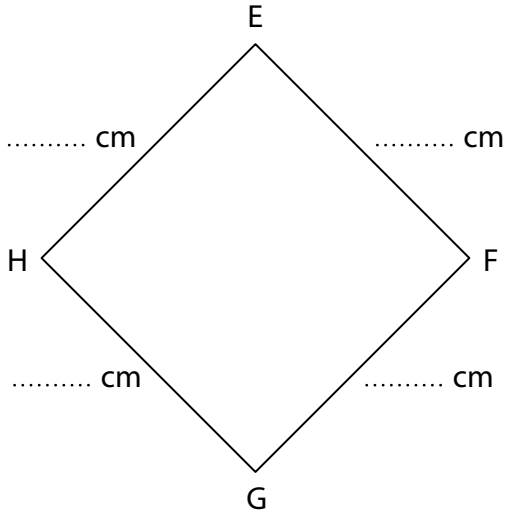


EFGH est un .....

**A2** **Trace** un carré de 6 cm de côté.

**A3** **Trace** un carré de 3 cm et 5 mm de côté.

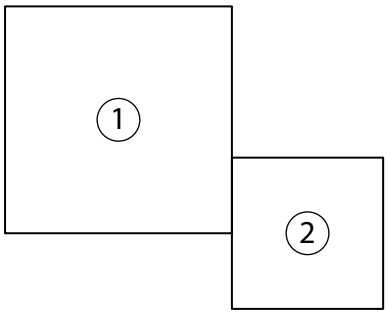

**A4** **Écris** la « carte d'identité » de chaque carré.

Carré 1 : .....

.....

.....

Carré 2 : .....

.....

.....

© Hachette Livre 2017 – Litchi Photofiches CE2 – Reproduction autorisée pour une classe seulement.